COMPARAMOS CANTIDADES

Hay tanto como...

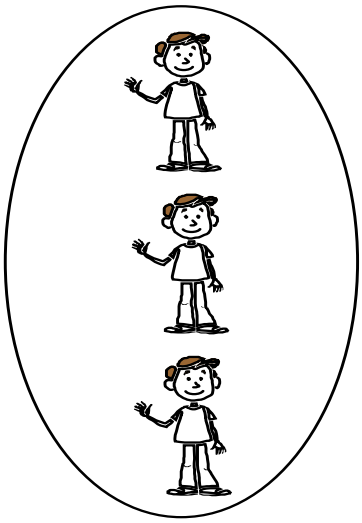

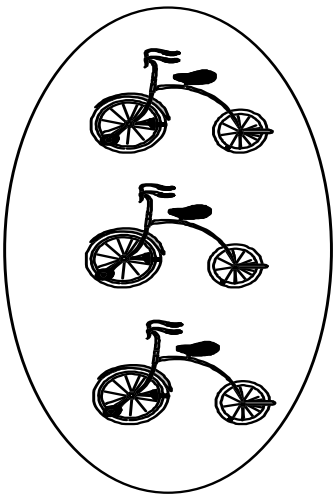

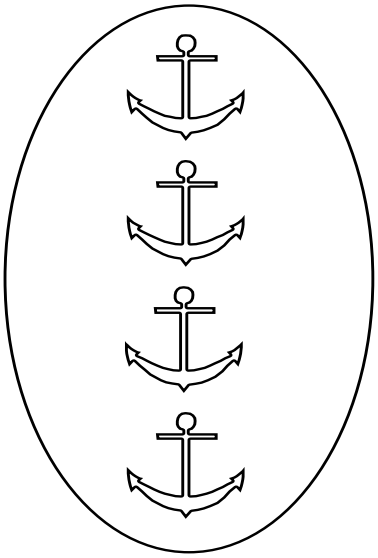

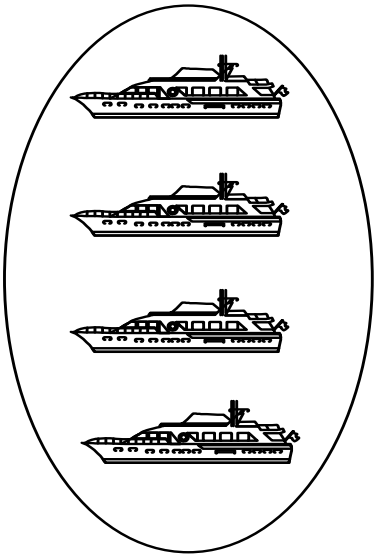

- Traza las flechas une y observa:
  - Tantos niños como bicicletas
  - Tantas anclas como barcos
  - Tantos hombres como ómnibuses

PRIMERO DE PRIMARIA

MATEMATICA

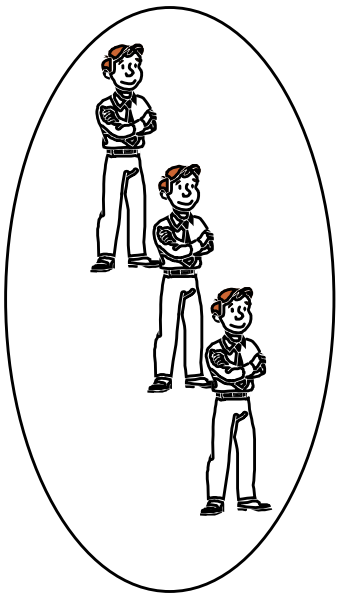

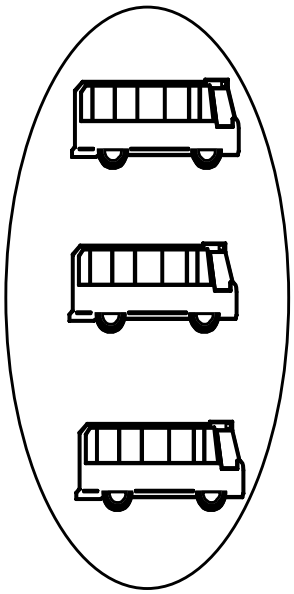

- Dibuja un globo para cada niño.

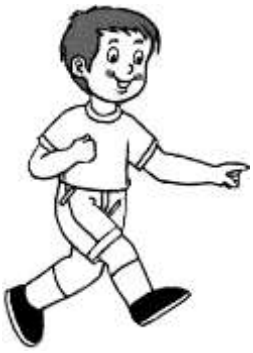

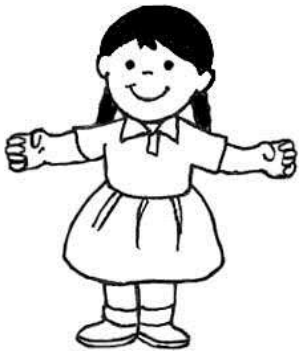

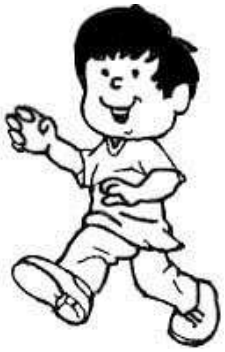

- Dibuja una manzana para cada árbol.

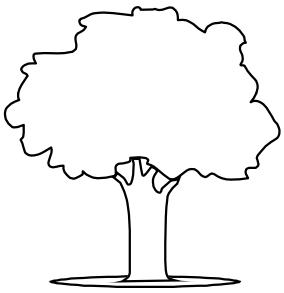

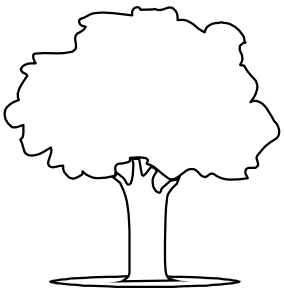

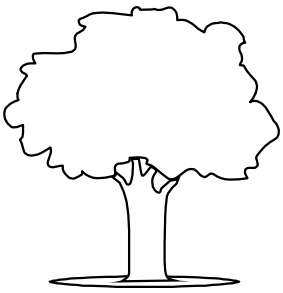

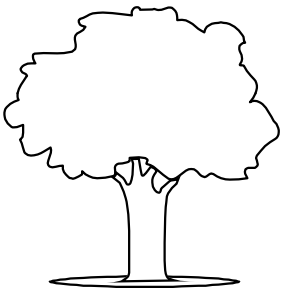

PRIMERO DE PRIMARIA

MATEMATICA

Hay más que:

1.

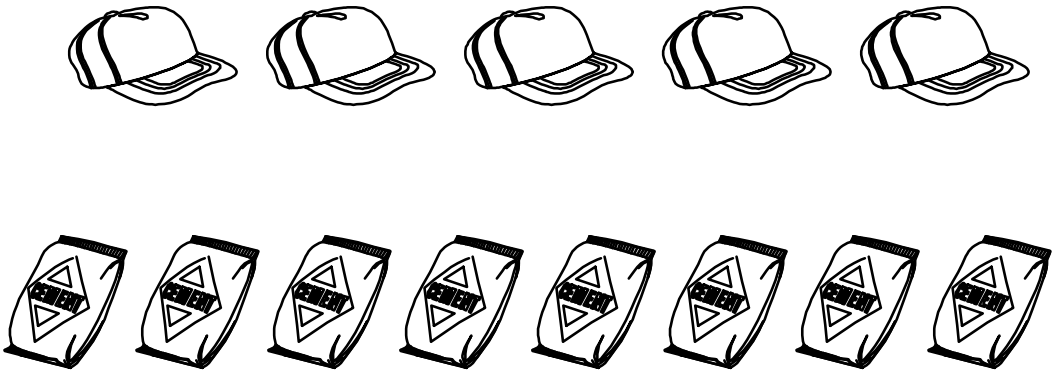

Encierra en un círculo el grupo que tiene más objetos:

2.

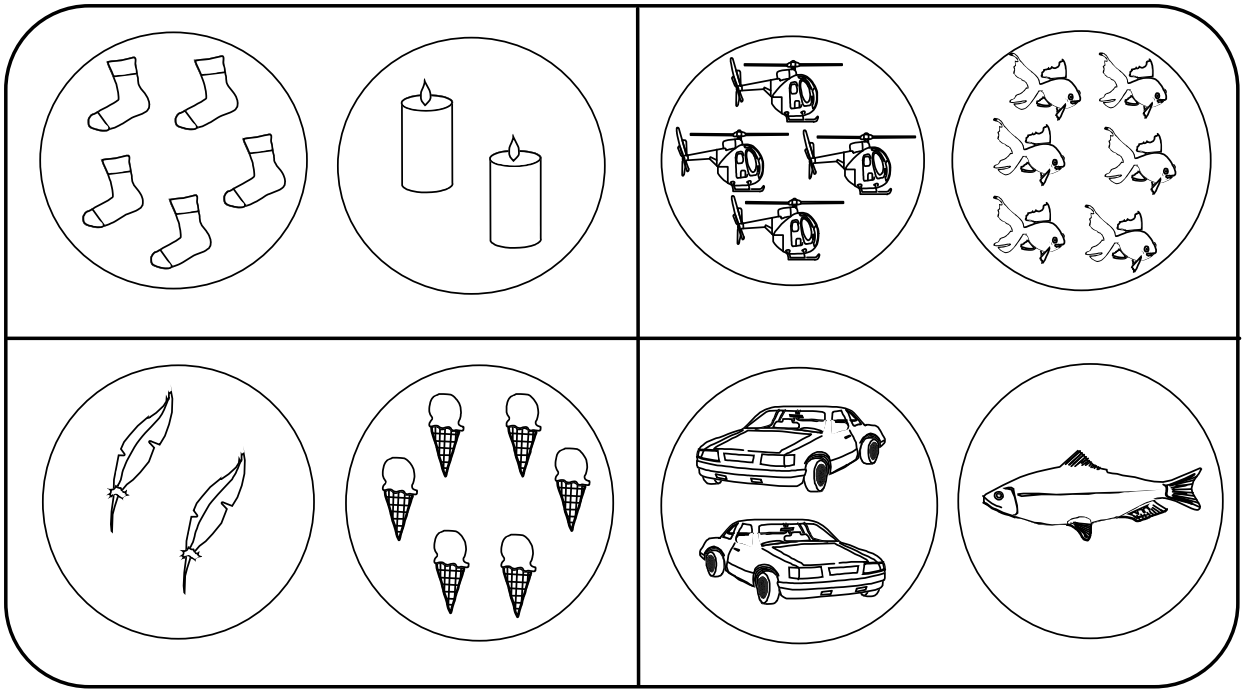

Cuenta y pinta el conjunto que tiene más elementos:

3.

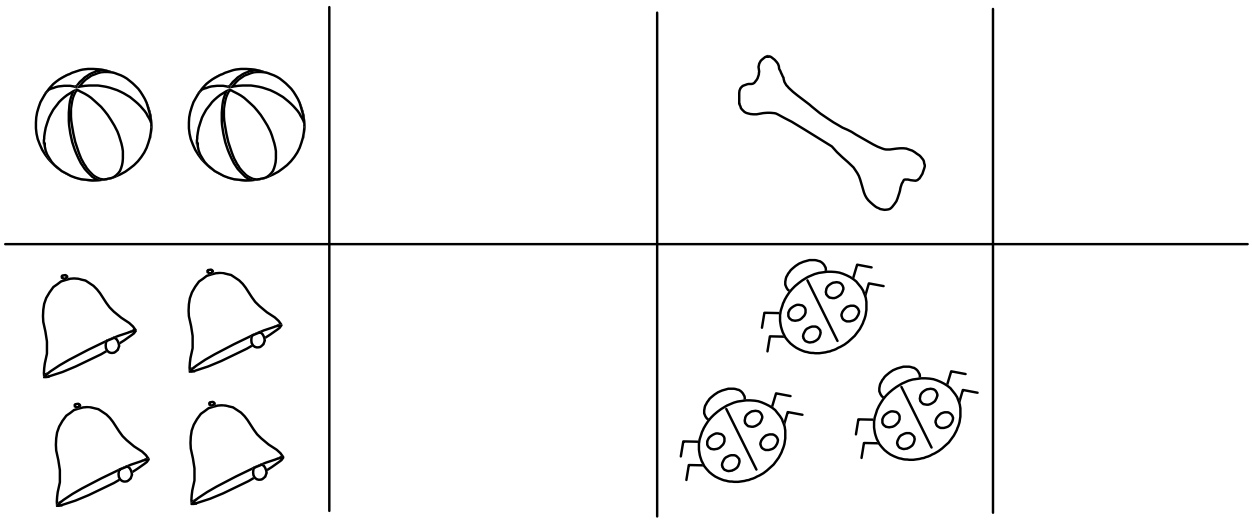

Dibuja un objeto más en el recuadro de la derecha:

Hay menos que:

1.

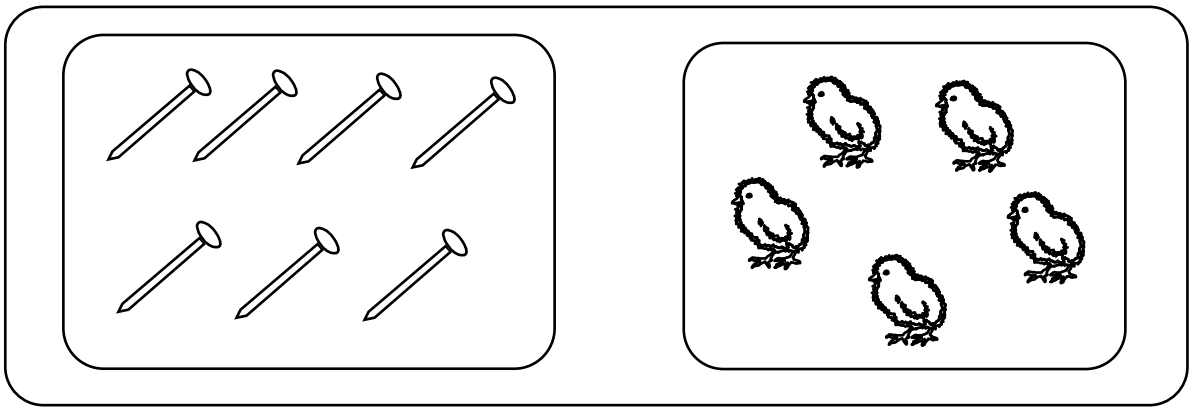

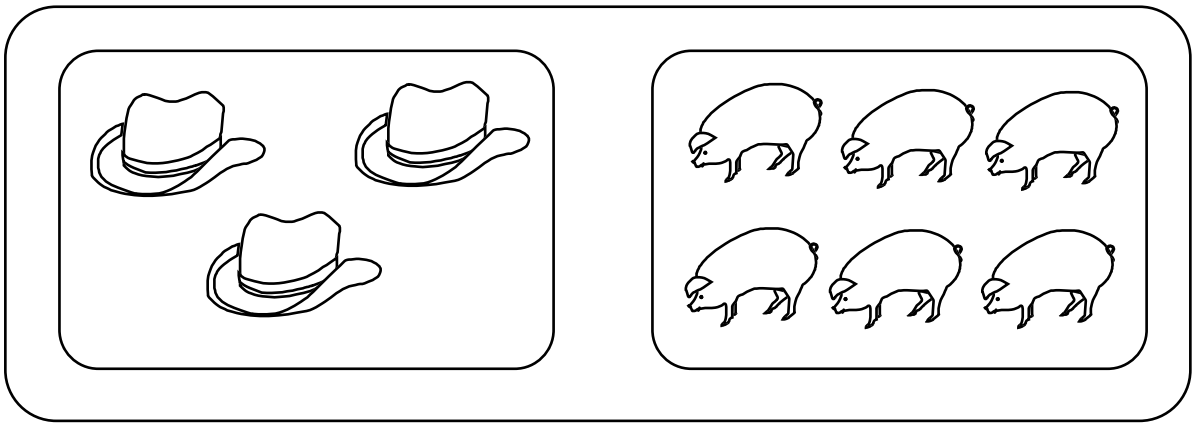

Pinta el conjunto que tiene MENOS elementos.

2. Dibuja menos elementos en el recuadro de la izquierda:

3. Dibuja según indica:

menos		más

4. Dibuja 1 menos y 2 más:

1 menos (–)		**2 más (+)**
	○ ○ ○ ○ ○	
	△ △ △	
	□ □	
	▭ ▭ ▭ ▭	
	◇	

5. Marca la respuesta correcta:

a) Si tengo 3 ○ y agrego 2 más, hay:

a) 5 b) 4 c) 6

b) Si tengo 2 □ y le quito 2 menos, hay:

a) 1 b) 0 c) 2

c) Si tengo 5 ◇ y le agrego 3 más, hay:

a) 6 b) 7 c) 8

d) Si tengo 1 ▭ y le quito 1 menos, hay:

a) 1 b) 0 c) 2

6. Hacemos gimnasia mental:

a) Víctor tiene 4 canicas, Marcelo tiene 2 canicas y Kevin tiene menos canicas que Víctor pero más que Marcelo. ¿Cuántas canicas tiene Kevin?

Respuesta: ☐

b) Ximena tiene 6 manzanas y Valeria tiene 4 manzanas. Si Rosario tiene más manzanas que Valeria pero menos que Ximena. ¿Cuántas manzanas tiene Rosario?

Respuesta: ☐

c) María Fe tiene 7 peras y Rodrigo tiene tantas peras como tiene María Fe. ¿Cuántas tiene Rodrigo?

Respuesta: ☐

d) Jorge tiene 3 lápices y Steve un lápiz más que Jorge. ¿Cuántas lápices tiene Steve?

Respuesta: ☐

PRIMERO DE PRIMARIA

MATEMATICA

TAREA DOMICILIARIA

1.

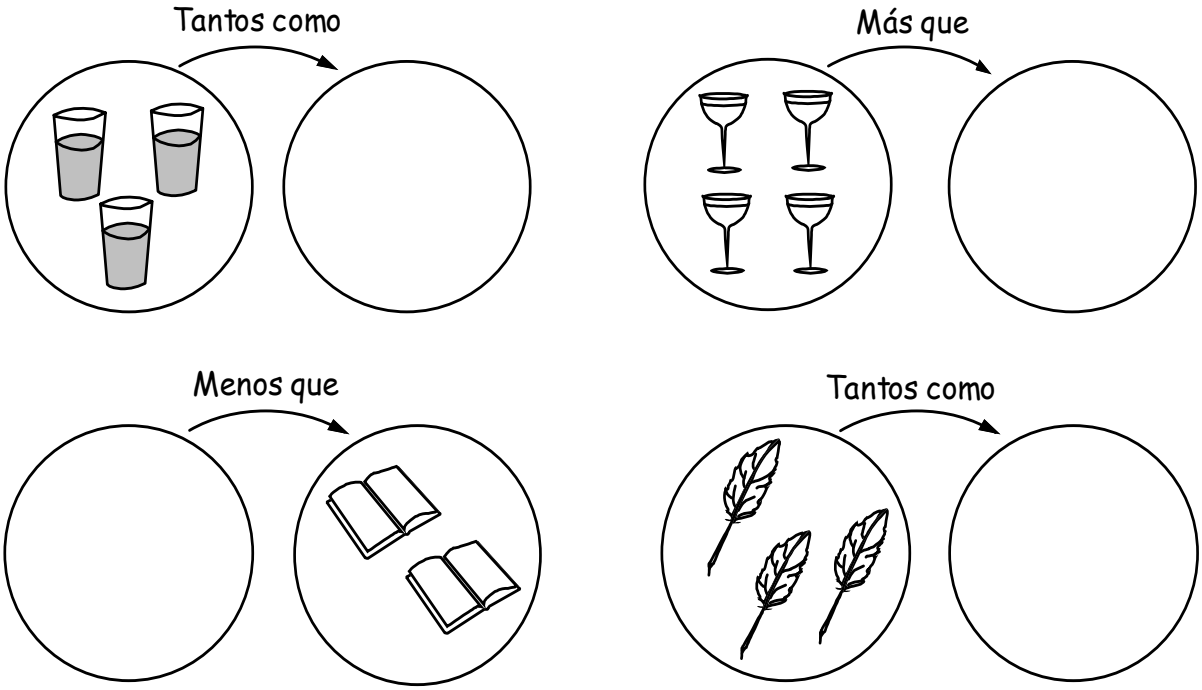

Dibuja según indica:

2.

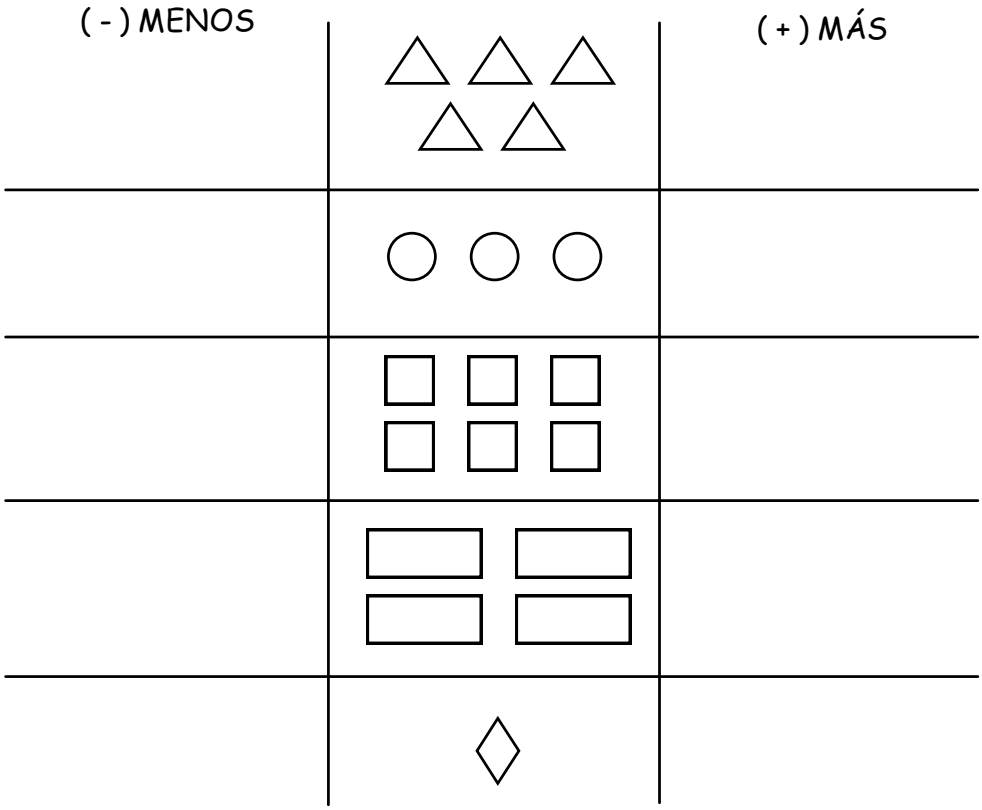

Dibuja según indica: