NÚMEROS DEL 1 AL 9

NÚMERO

Uno 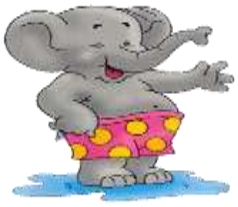 1

Escribo el número uno , y repaso como se lee.

1	1	1	1				
uno	uno	uno	uno				

2. Encierra el 1 que está en posición correcta:

1

1 1 1 1 1 1 1

1 1 1 1 1 1 1

1 1 1 1 1 1

PRIMERO DE PRIMARIA

MATEMATICA

NÚMERO

Dos 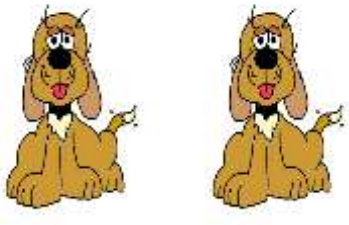 2

Escribo el número dos, y repaso como se lee.

2	2	2	2				
dos	dos	dos	dos				

2.

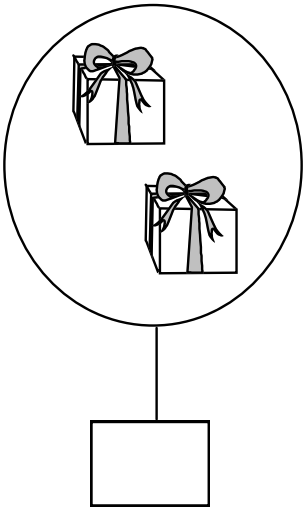

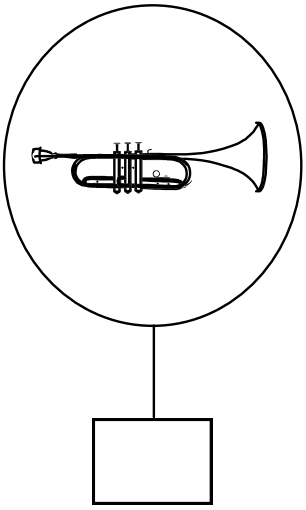

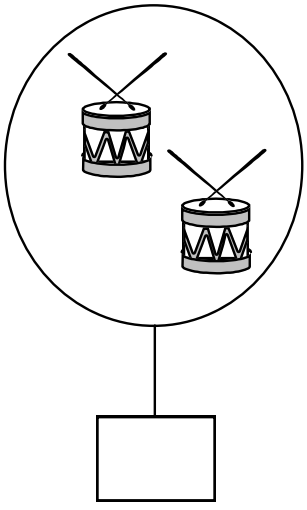

Cuenta y escribe según el número.

PRIMERO DE PRIMARIA

MATEMATICA

NÚMERO

Tres 3

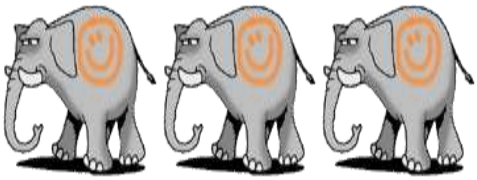

Escribo el número tres, y repaso como se lee.

3	3	3	3				
tres	tres	tres	tres				

Escribo en cuadradito el número de elementos que hay.

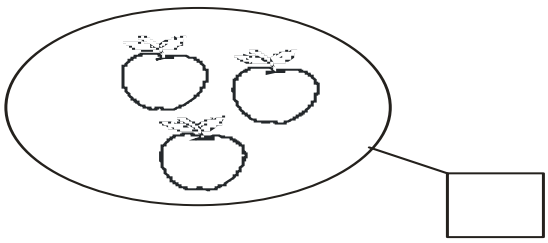

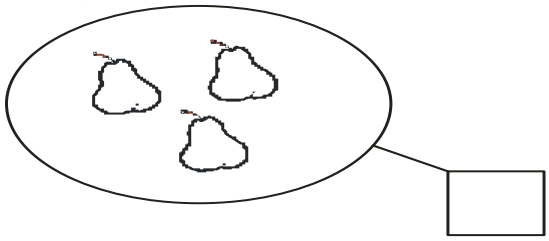

Dibujan los elementos que te indican.

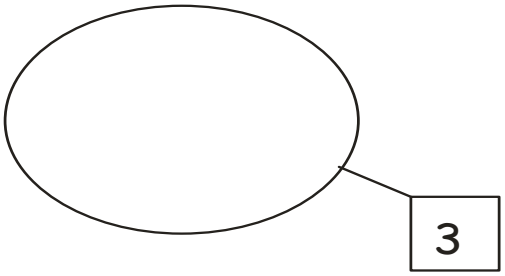

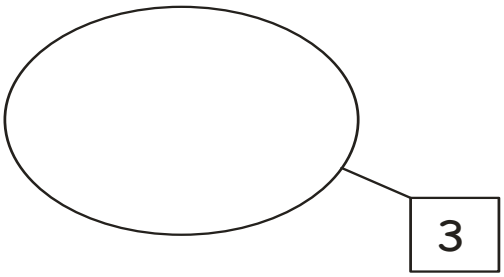

PRIMERO DE PRIMARIA

MATEMATICA

NÚMERO

Cuatro

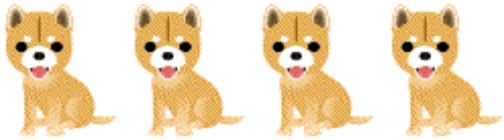

Escribo el número cuatro, y repaso como se lee.

4	4	4	4	
cuatro	cuatro	cuatro		

2.

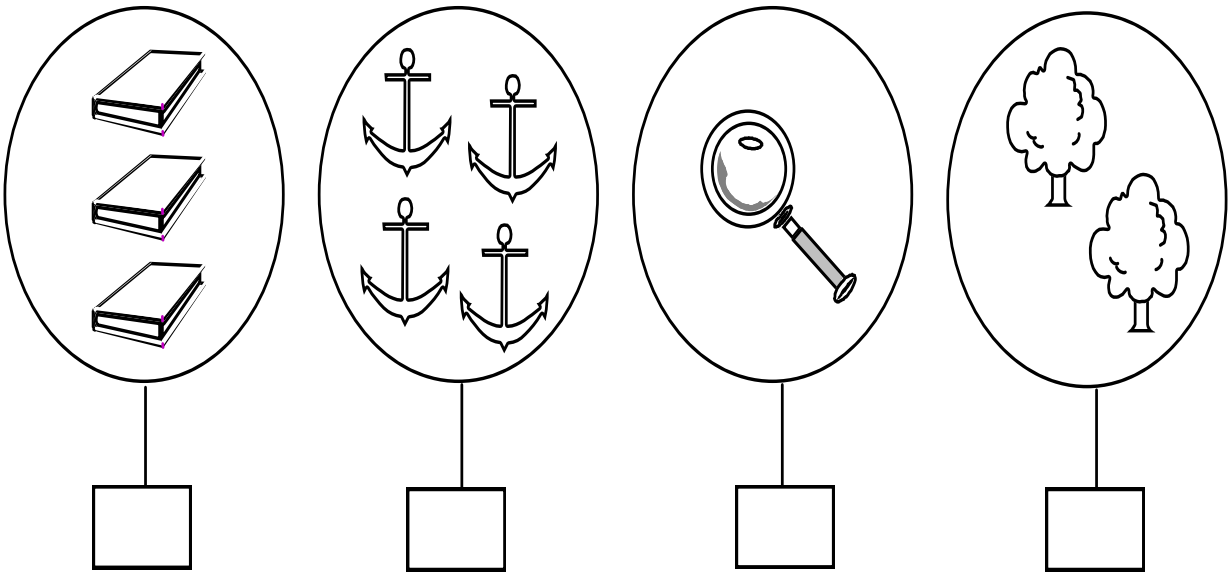

Cuenta y escribe el número

PRIMERO DE PRIMARIA

MATEMATICA

NÚMERO

Cinco 5

Escribo el número cinco, y repaso como se lee.

5	5			
cinco	cinco			

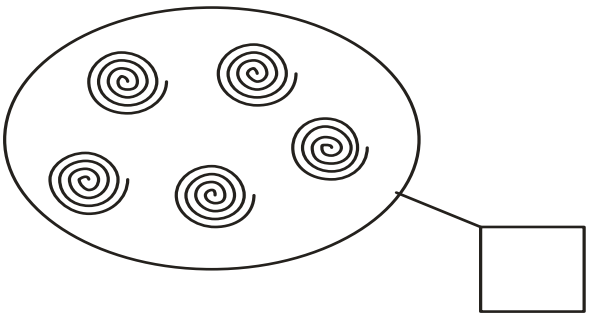

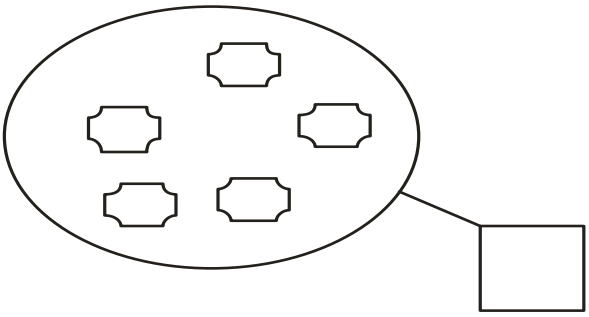

Escribo en cuadradito el número de elementos que hay.

PRIMERO DE PRIMARIA

MATEMATICA

NÚMERO

Seis 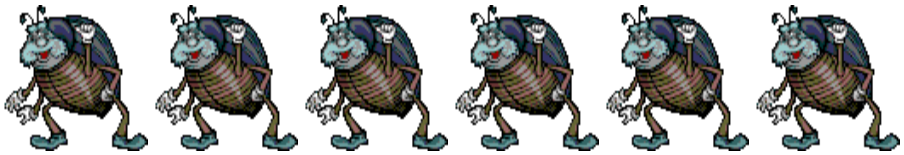 6

Escribo el número seis, y repaso como se lee.

6	6	6		
seis	seis	seis		

Escribo en cuadradito el número de elementos que hay.

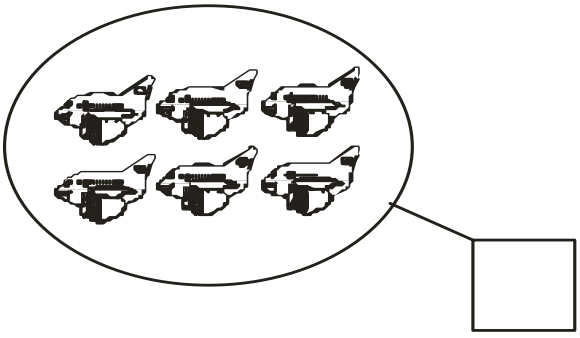

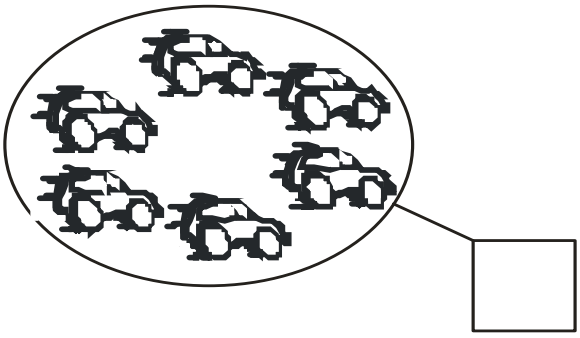

Dibujan los elemntos que te indican.

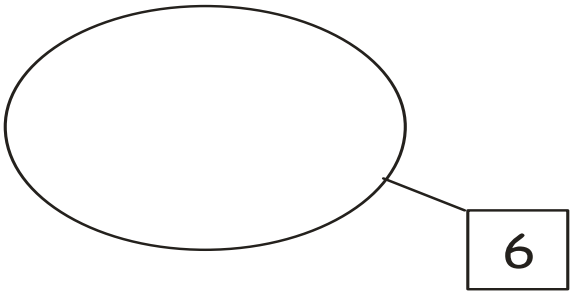

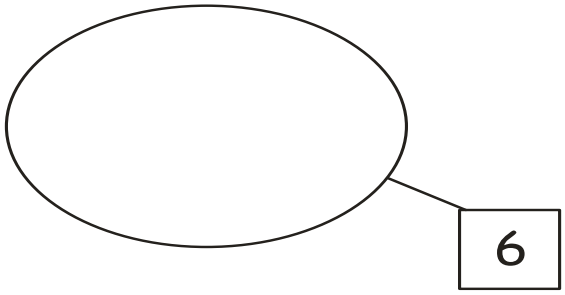

PRIMERO DE PRIMARIA

MATEMATICA

NÚMERO

Siete 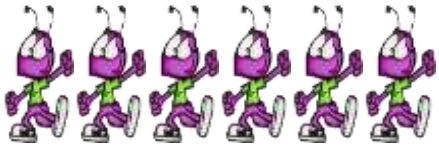 7

Escribo el número siete, y repaso como se lee.

7	7	7		
siete	siete	siete		

Escribo en cuadradito el número de elementos que hay.

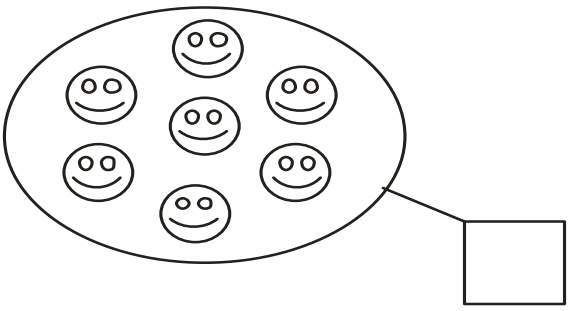

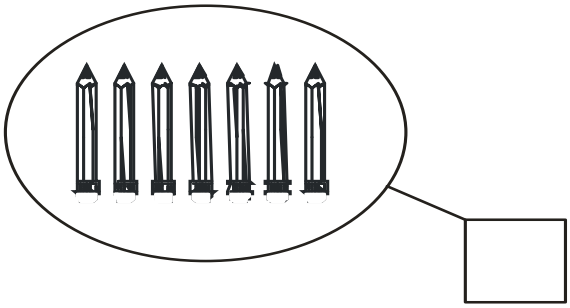

Dibujan los elementos que te indican.

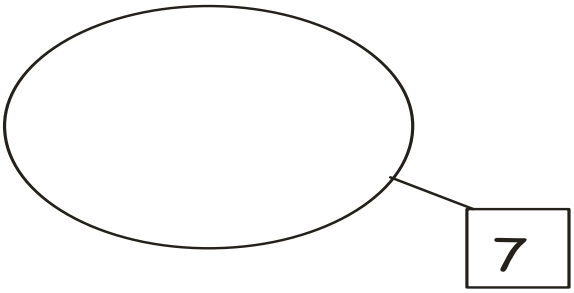

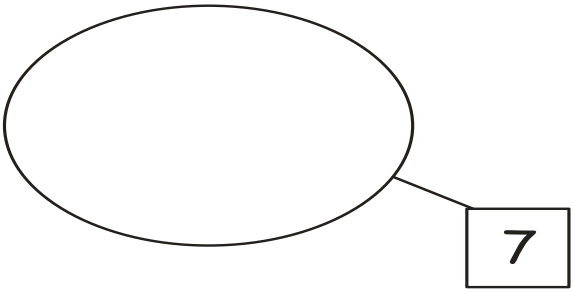

PRIMERO DE PRIMARIA

MATEMATICA

NÚMERO

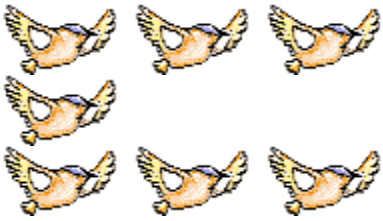

Ocho

8

Escribo el número ocho, y repaso como se lee.

8	8	8		
ocho	ocho	ocho		

Escribo en cuadradito el número de elementos que hay.

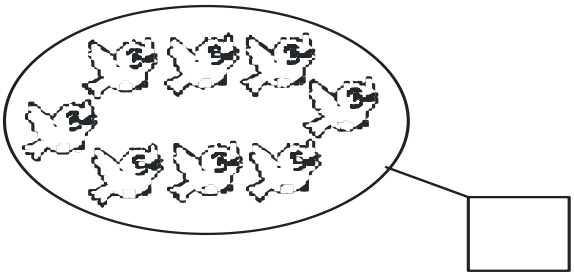

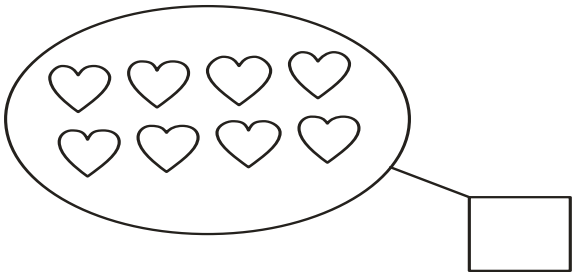

Dibujan los elemntos que te indican.

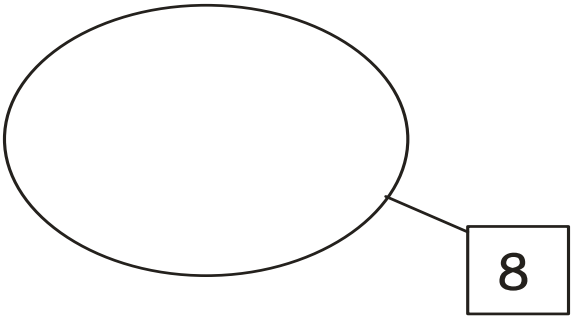

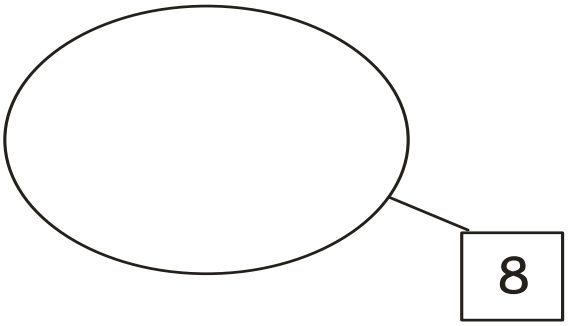

PRIMERO DE PRIMARIA

MATEMATICA

NÚMERO

Nueve

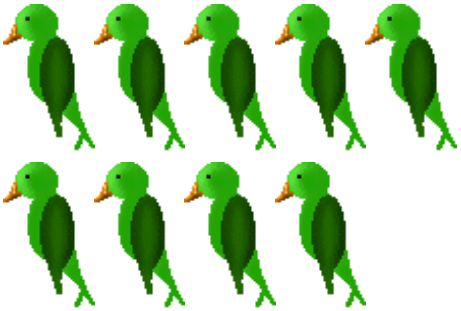

9

Escribo el número nueve, y repaso como se lee.

9	9	9		
nueve	nueve	nueve		

Escribo en cuadradito el número de elementos que hay.

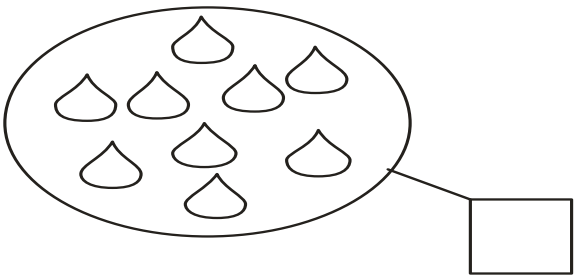

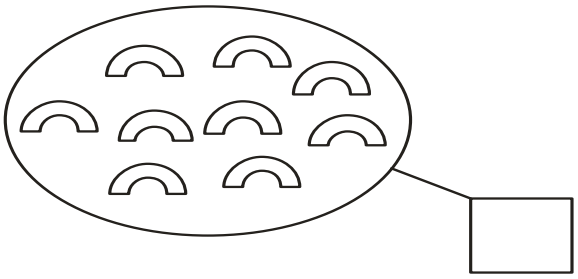

Dibujan los elemntos que te indican.

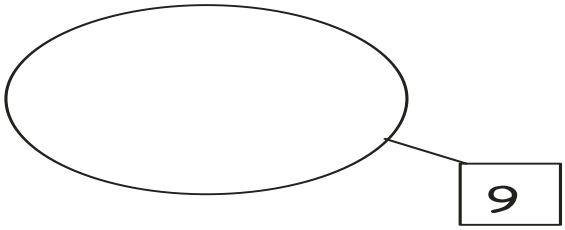

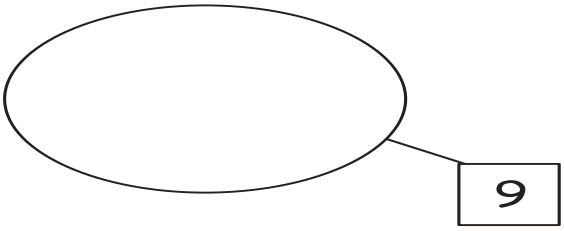

PRIMERO DE PRIMARIA

MATEMATICA

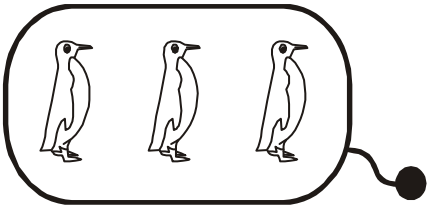

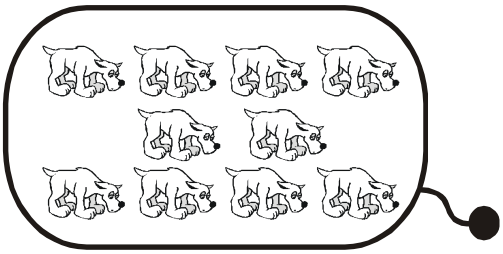

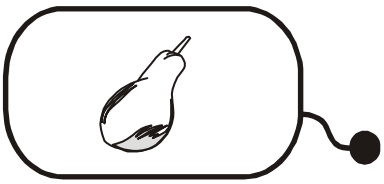

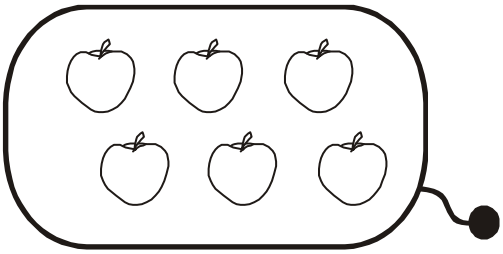

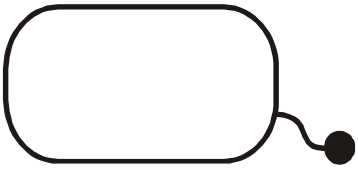

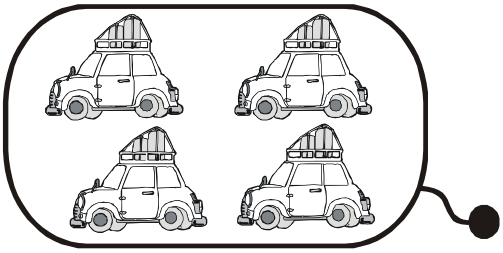

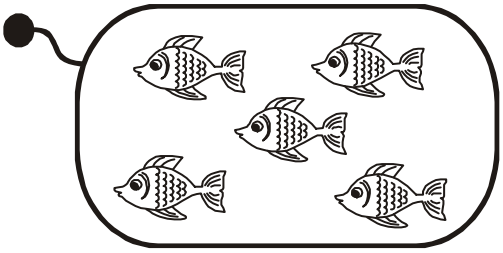

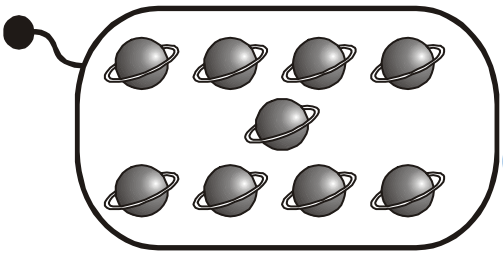

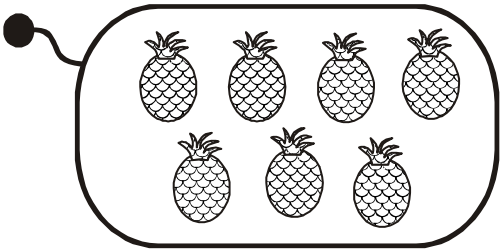

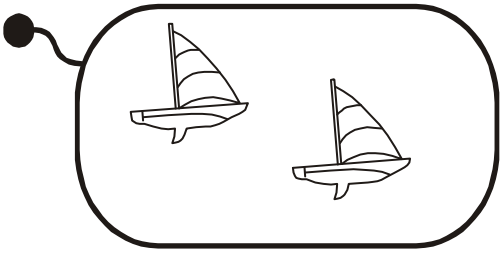

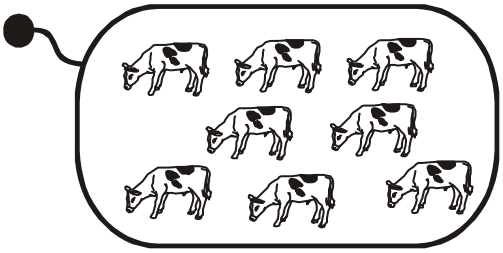

Relaciona según corresponde:

0

1

2

3

4

5

6

7

8

9

10